Calcolo con i disegni

Difficoltà: ✪✪●●●

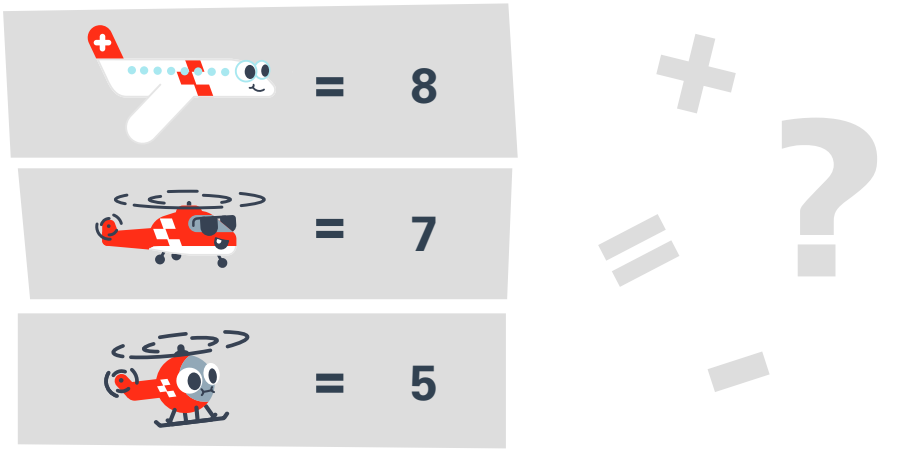

Risolvi questo difficile esercizio. I diversi velivoli corrispondono ai numeri indicati qui sotto.

A) 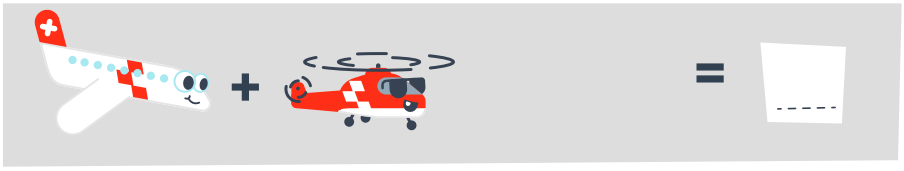

B) 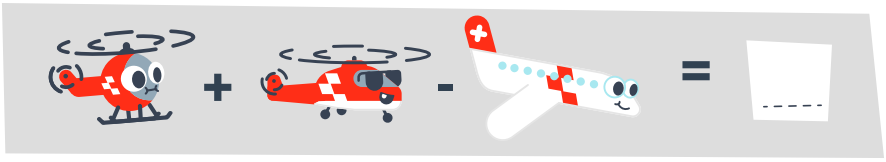

C) 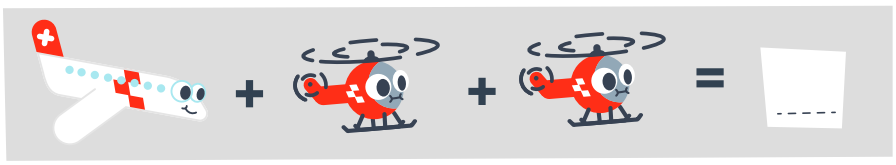

D) 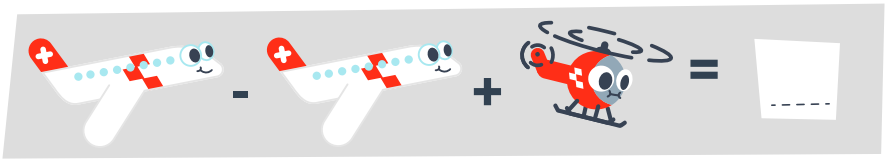

E) 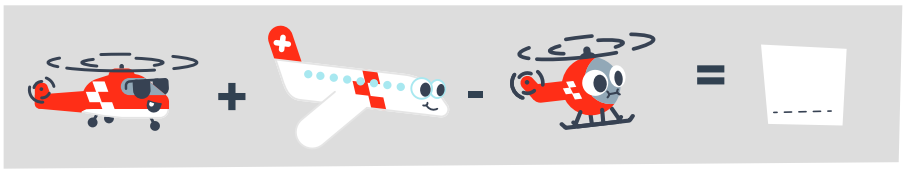

© 2023 – Guardia aerea svizzera di soccorso Rega

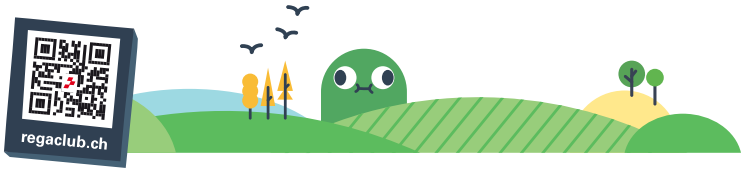