Rechenaufgabe

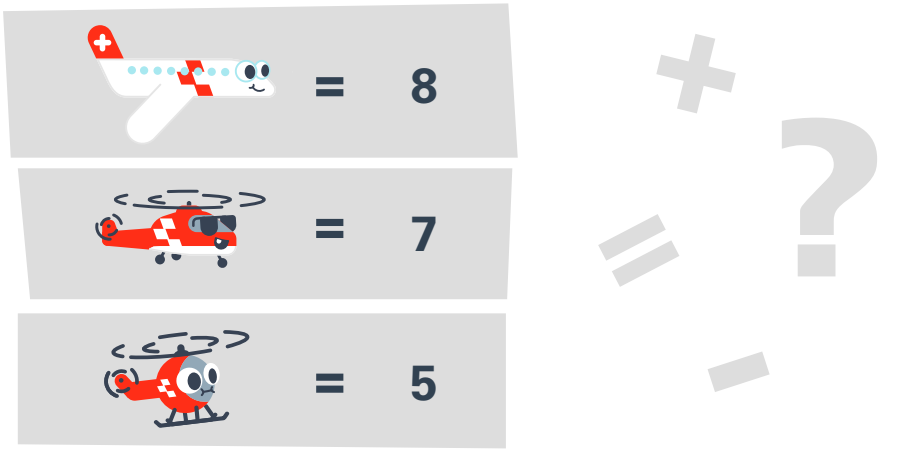

Schwierigkeit: ★★●●●

Löse die knifflige Rechenaufgabe, indem du die unten stehenden Zahlenwerte für die jeweiligen Luftfahrzeuge verwendest.

A) 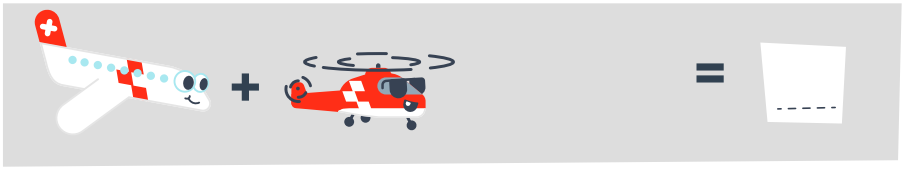

B) 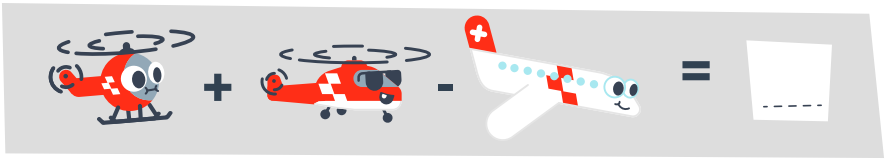

C) 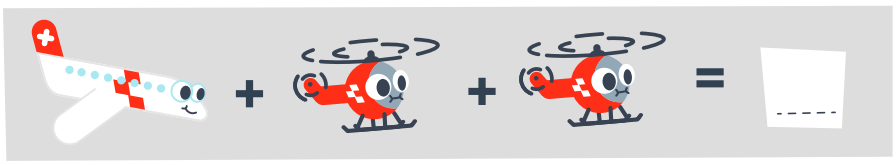

D) 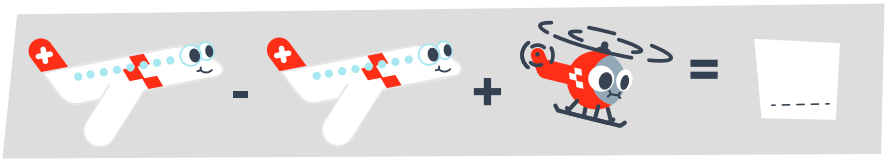

E) 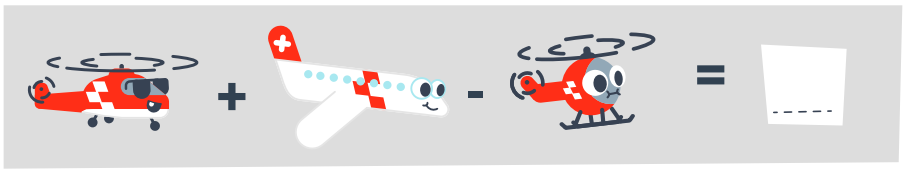

© 2023 – Schweizerische Rettungsflugwacht Rega

regaclub.ch